CENTRO EDUCACIONAL ANDRÉ LUIZ

Nome: _____ Data: __/__/2020

Professora: Cristina Turma: Pré-Escolar II Turno: Manhã

1)

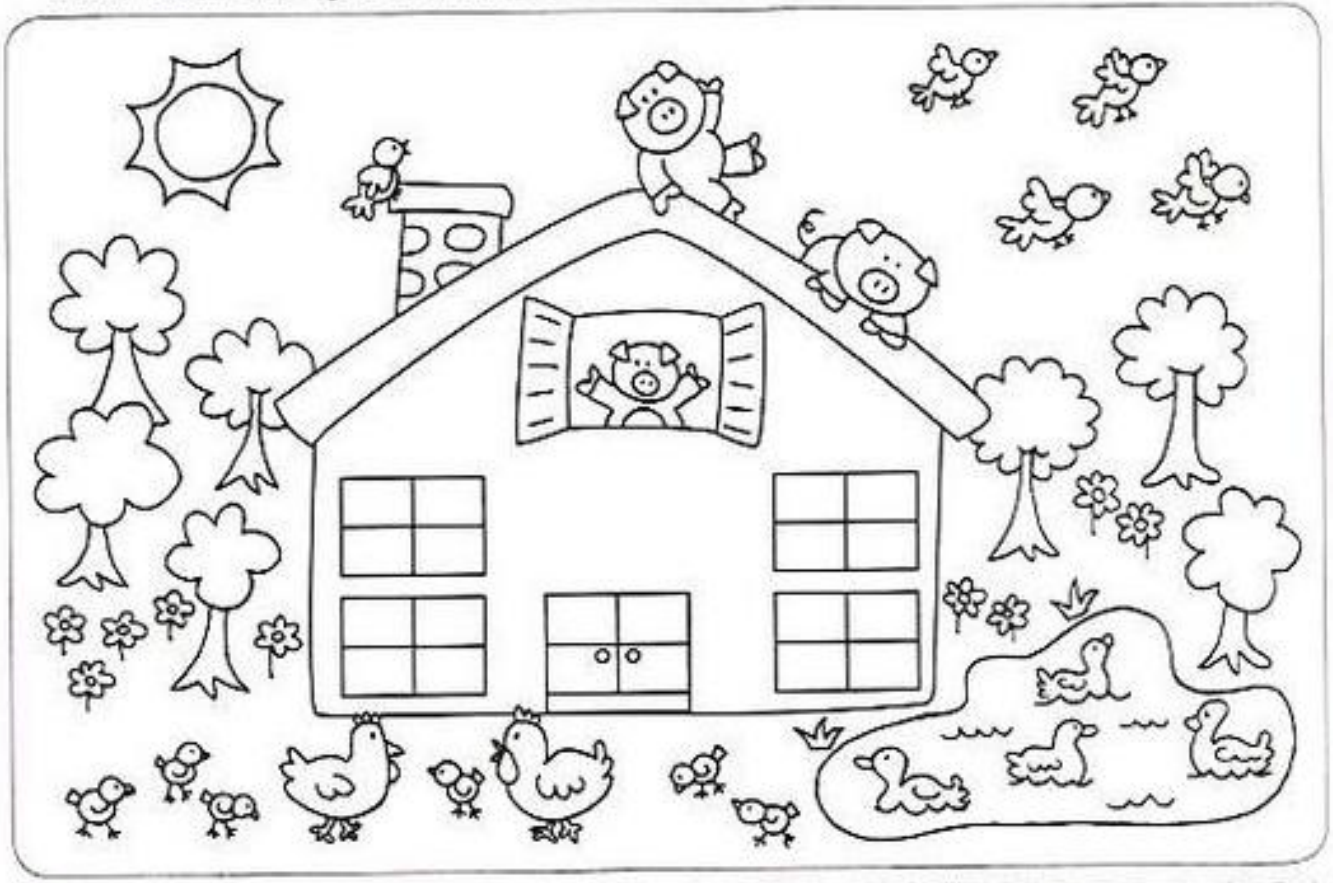

OBSERVE A CASINHA DOS PORQUINHOS E, DEPOIS, CONTE OS ELEMENTOS QUE APARECEM NA CENA.

2)

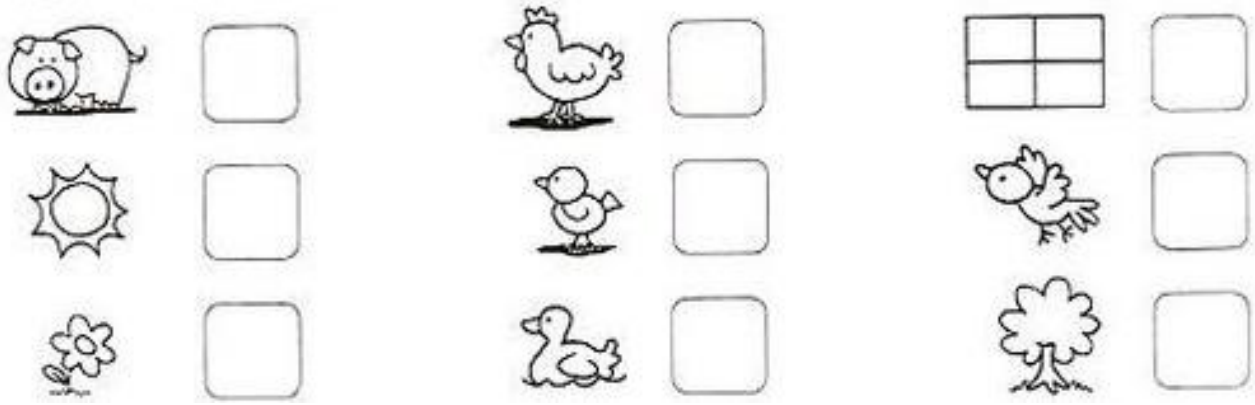

ESCREVA, ABAIXO, O NUMERAL QUE CORRESPONDE A CADA QUANTIDADE.

CENTRO EDUCACIONAL ANDRÉ LUIZ

Nome: _____ Data: __/__/2020

Professora: Cristina Turma: Pré-Escolar II Turno: Manhã

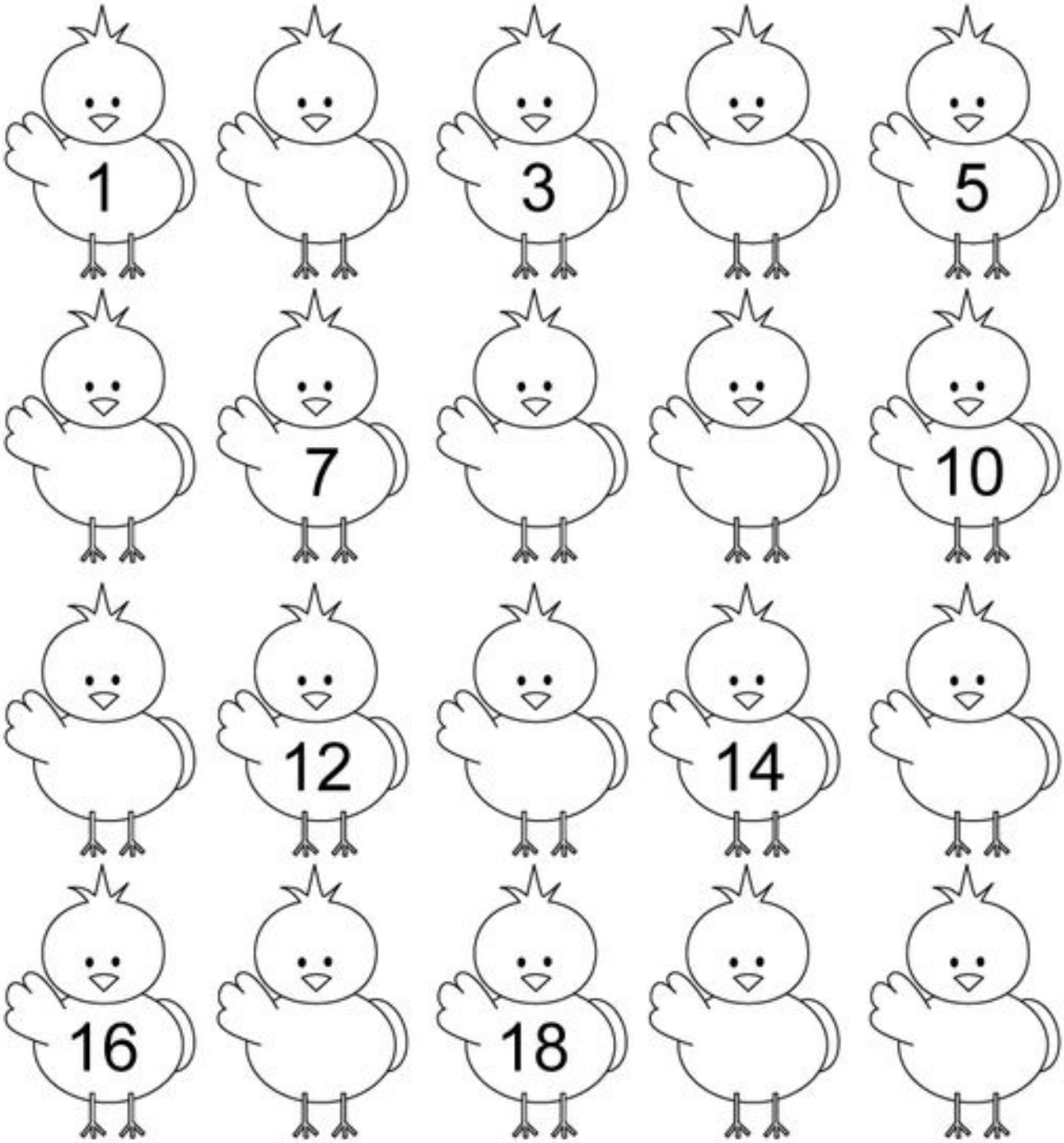

COMPLETE COM A SEQUENCIA NUMÉRICA

CENTRO EDUCACIONAL ANDRÉ LUIZ

Nome: _____ Data: __/__/2020

Professora: Cristina Turma: Pré-Escolar II Turno: Manhã

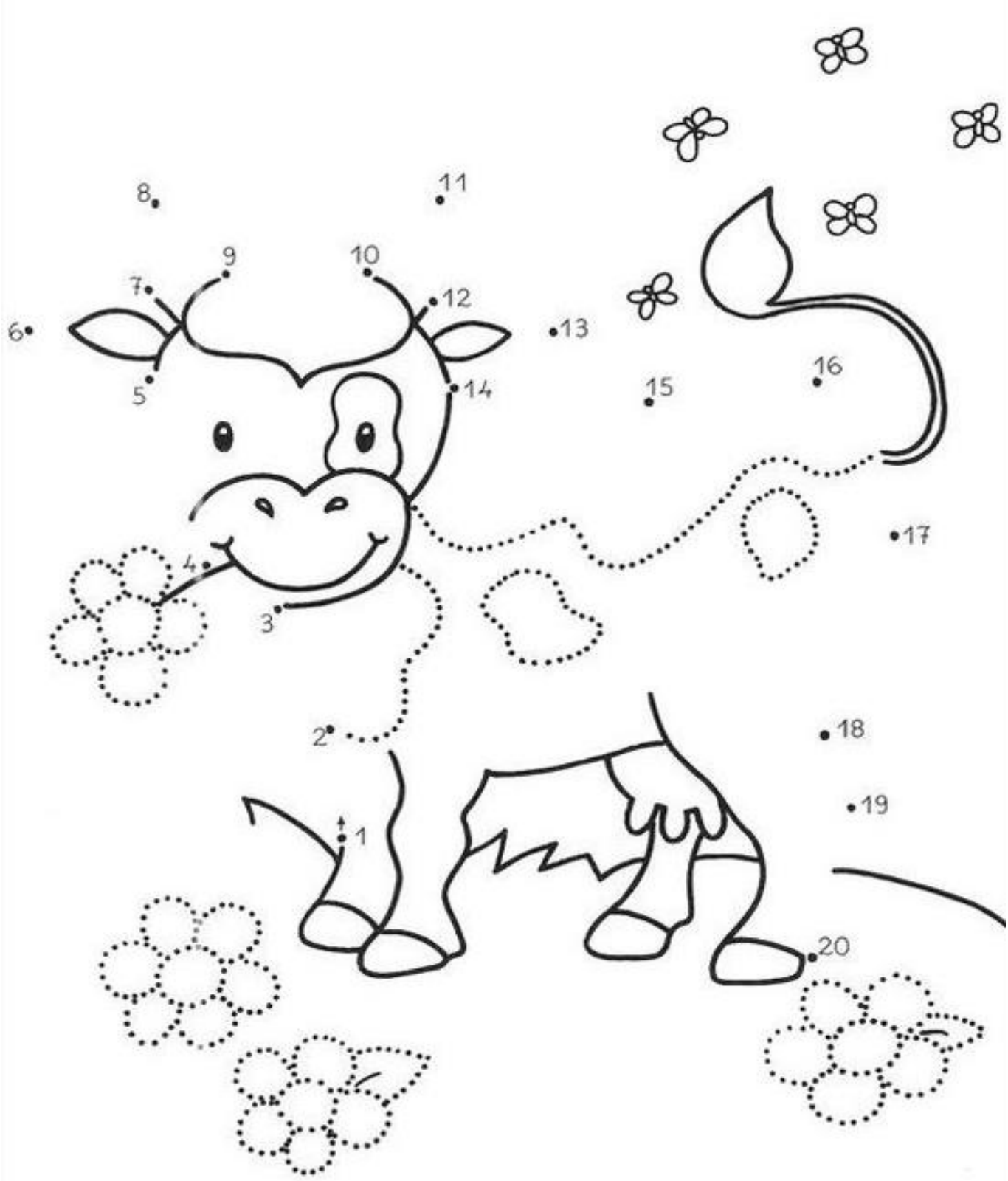

PERCEPÇÃO VISUAL, COORDENAÇÃO MOTORA E SEQUÊNCIA NUMERICA ATÉ 20.

CENTRO EDUCACIONAL ANDRÉ LUIZ

Nome: _____ Data: __/__/2020

Professora: Cristina Turma: Pré-Escolar II Turno: Manhã

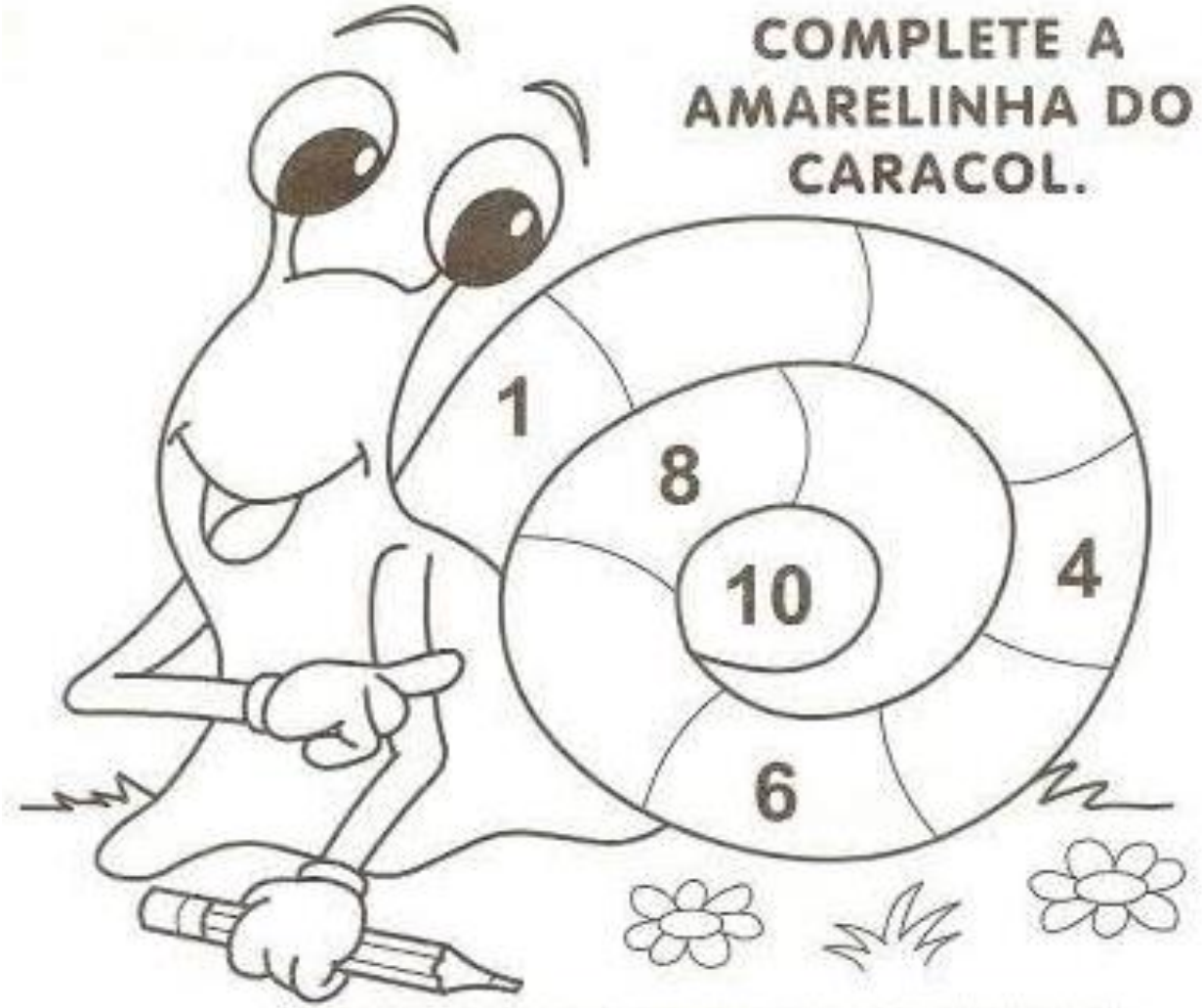

ENTRE ESTES BRINQUEDOS EXISTE 1 QUE NÃO SE REPETE. DESCUBRA QUAL É E PINTE -O.

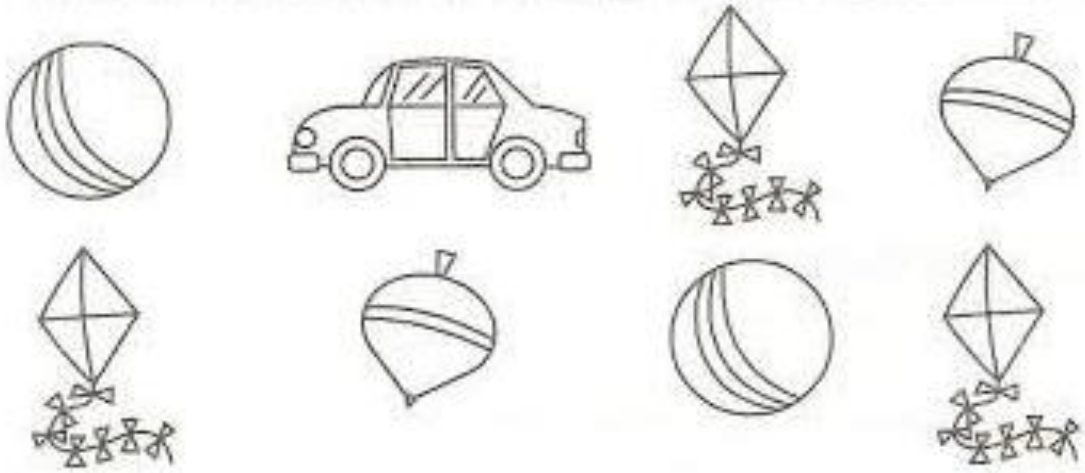

CENTRO EDUCACIONAL ANDRÉ LUIZ

Nome: _____ Data: __/__/2020

Professora: Cristina Turma: Pré-Escolar II Turno: Manhã

COMPLETE ATÉ CHEGAR À QUANTIDADE INDICADA:

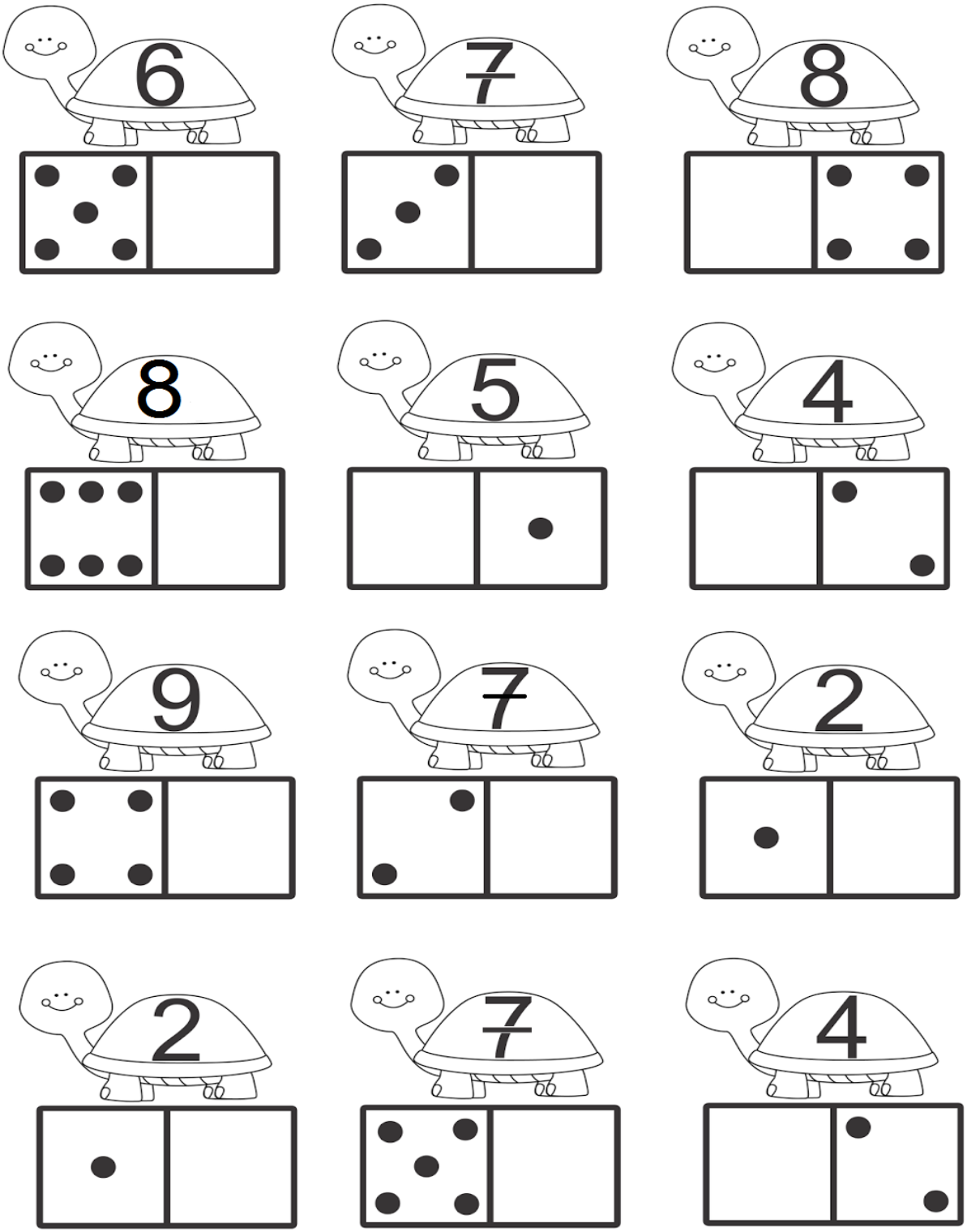

Neide. Fig